Werkschrift blz. 70-72

LES 93 51a-b **Gelijkvormig vergroten, verkleinen of vervormen**

1

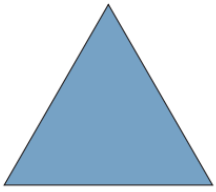

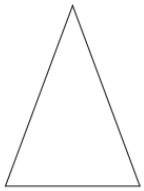

Onderzoek de eigenschappen en kleur de gelijkvormige figuren.

Vergelijk telkens met de blauwe figuur. Kruis de eigenschappen aan die gelijk blijven.

☐ hoeken
☐ verhoudingen

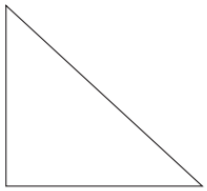

☐ hoeken
☐ verhoudingen

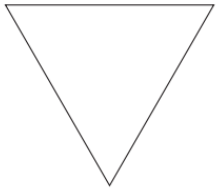

☒ hoeken
☒ verhoudingen

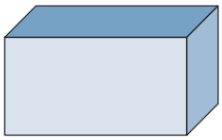

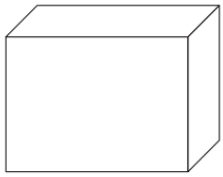

☒ hoeken
☐ verhoudingen

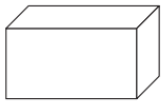

☒ hoeken
☒ verhoudingen

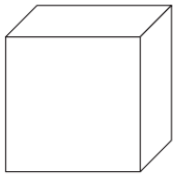

☒ hoeken
☐ verhoudingen

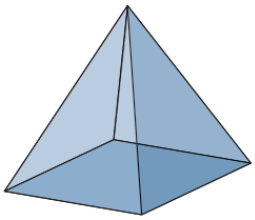

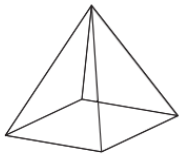

☒ hoeken
☒ verhoudingen

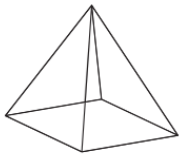

☒ hoeken
☒ verhoudingen

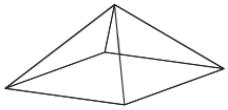

☐ hoeken
☐ verhoudingen

2 **Kruis het vakje aan als de figuur rechts gelijkvormig is met de figuur links.**

Onderzoek de eigenschappen van gelijkvormigheid. Werk nauwkeurig.

a

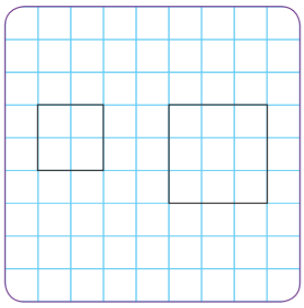

☒

b

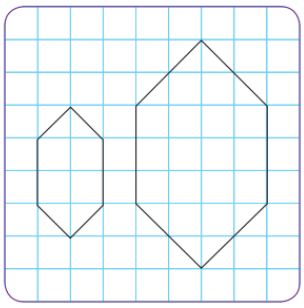

☐

c

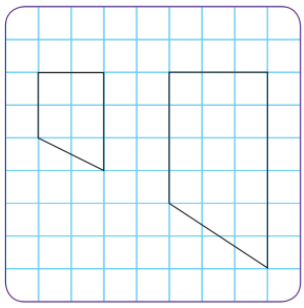

☐

3 **Teken gelijkvormige figuren.**

a Maak de afmetingen 2 keer zo groot.

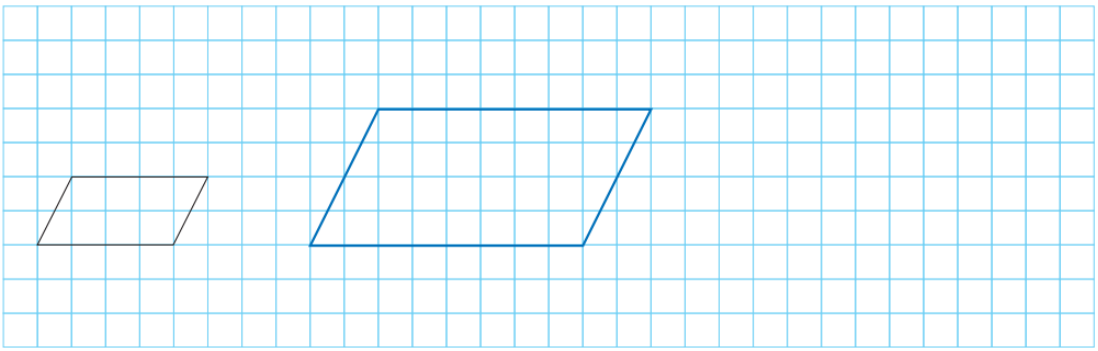

b Verklein de afmetingen 3 keer.

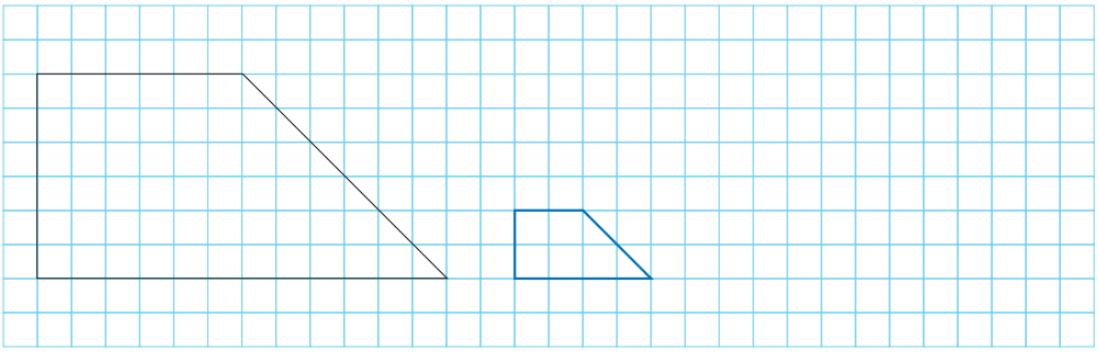

c Verdubbel de afmetingen.

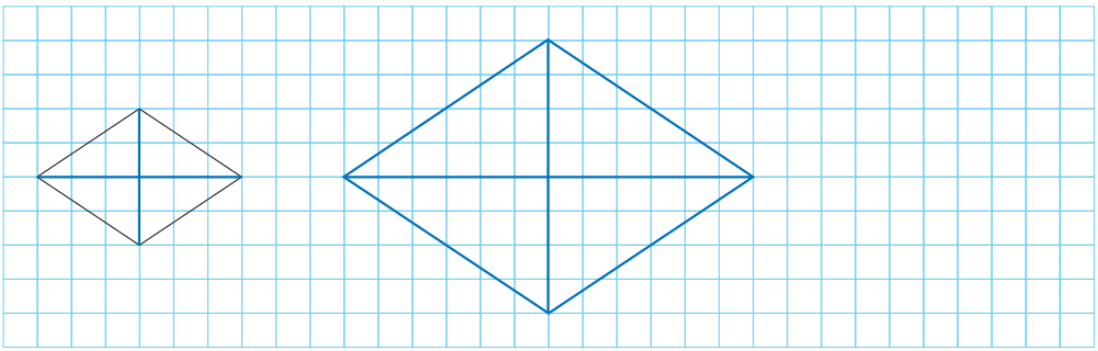

d Halveer de afmetingen.

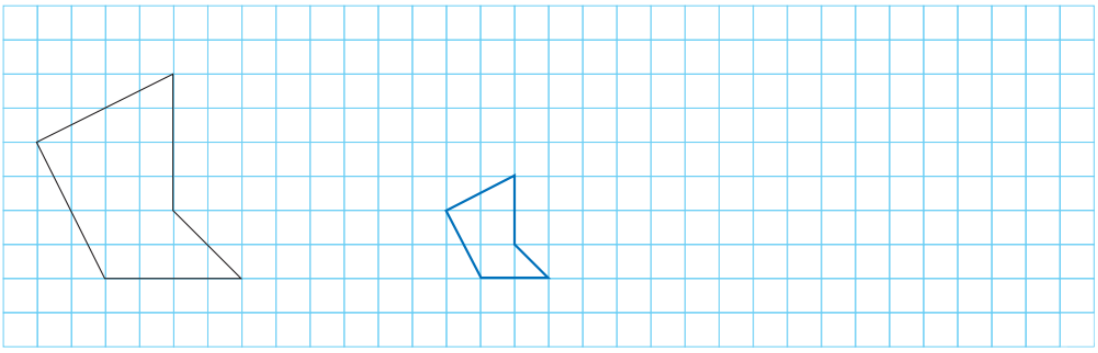

4

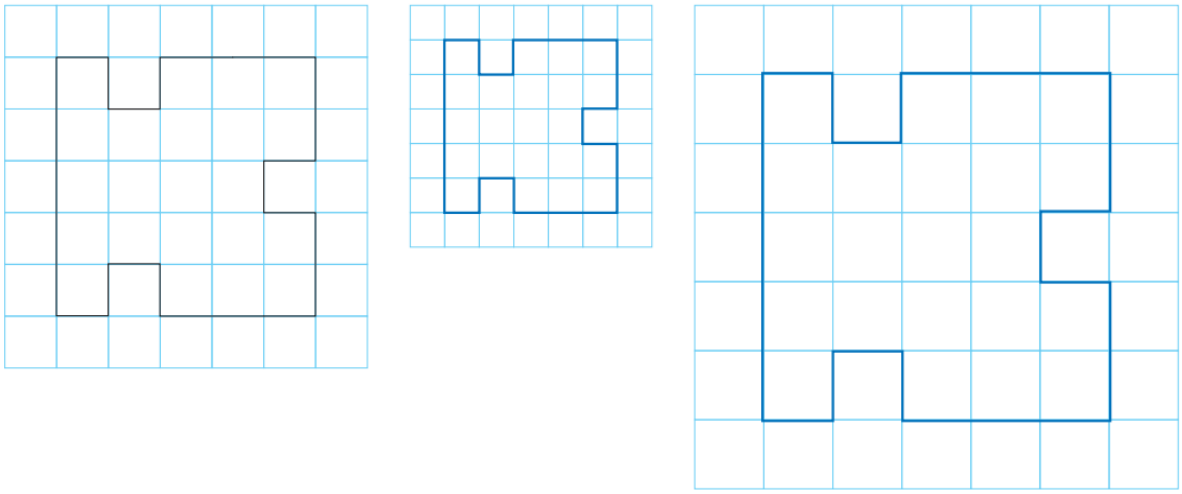

Teken deze figuur over in de andere roosters.

5 **Teken de figuur na in een vervormd rooster.**

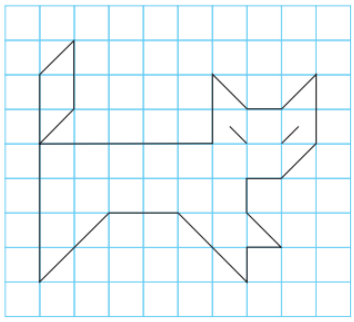

a

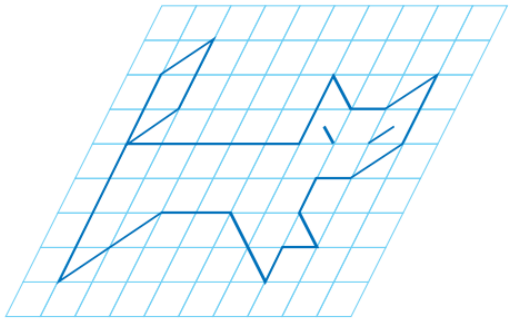

b

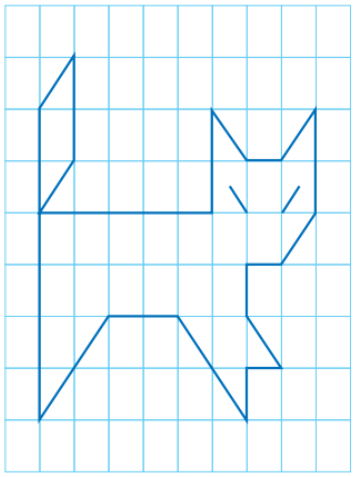

c

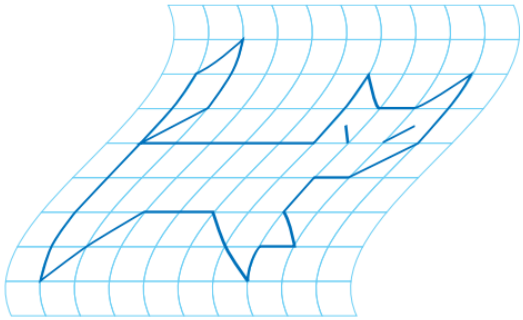